SIRALI İKİLİ

a ve b'nin (a,b) biçiminde tek bir eleman olarak yazılmasına **sıralı ikili** ya da kısaca **ikili** denir. Burada a' ya ikilinin birinci bileşeni, b' ye ise ikinci bileşeni denir.
Örneğin ; (4, –3) ve (m, n) bir sıralı ikilidir.

UYARI

İkilide sıra önemli olduğundan $a \neq b$ için
$(a, b) \neq (b, a)$ dır.

UYARI

(a,b) **ikilisi** ile {a, b} **kümesi** de farklıdır. Yani,
$(a,b) \neq \{a,b\}$ dir.

SIRALI İKİLİLERİN EŞİTLİĞİ

İki sıralı ikilinin birinci bileşenleri birbirine ve ikinci bileşenleri birbirine eşitse bu sıralı ikililer eşittir denir. Bunun karşıtı da doğrudur. Yani,

(a,b) = (c,d) ise (a = c ve b = d) dir.

Örnek...1 :

$(4x-1, y-3) = (19, x^3+x)$
olduğuna göre, (x–y, x+y) sıralı ikilisini bulunuz.

$4x-1=19$
$\frac{4x}{4}=\frac{20}{4}$
$x=5$

$y-3=x^3+x$
$y-3=5^3+5$
$y-3=125+5$
$y=130+3$
$y=133$

$=(5-133, 5+133)$
$=(-128, 138)$ //

Örnek...2 :

$$\left(\frac{2}{2x+1}, \frac{3y-1}{3}\right)=\left(\frac{3}{5}, \frac{-4}{3}\right)$$
olduğuna göre, x.y çarpımı kaçtır?

$\frac{2}{2x+1} \times \frac{3}{5}$ $\quad$ $\frac{3y-1}{3} \times \frac{-4}{3}$

$6x+3=10$
$6x=7$
$x=\frac{7}{6}$

$9y-3=-12$
$\frac{9y}{9}=\frac{-9}{9}$
$y=-1$

$x.y=\frac{7}{6}.(-1)$
$x.y=-\frac{7}{6}$ //

Örnek...3 :

$(2x - 3y, x + 2y) = (-4, -2)$
olduğuna göre, x.y çarpımı kaçtır?

2/ $2x-3y=-4$
3/ $x+2y=-2$

$4x-6y=-8$
$+\ 3x+6y=-6$
$7x=-14$ ise $x=-2$

$2.(-2)-3y=-4$
$-4-3y=-4$
$-3y=0$
$y=0$

$x.y=(-2).0$
$=0$ //

KARTEZYEN ÇARPIM

A ve B herhangi iki küme olsun.
$A \times B = \{(a,b) : a \in A$ ve $b \in B\}$
kümesine A ve B kümelerinin **kartezyen çarpımı** denir.
$s(A \times B) = s(B \times A) = s(A) \cdot s(B)$

Örnek...4 :

A = {1, 2, 3} ve B = {a, b} kümeleri için, AxB ve BxA kümelerini liste biçimde yazınız.

$A \times B = \{(1,a), (1,b), (2,a), (2,b), (3,a), (3,b)\}$

$B \times A = \{(a,1), (a,2), (a,3), (b,1), (b,2), (b,3)\}$

Örnek...5 :

$A = \{x : x \in Z$ ve $|x| < 2\}$ ve
$B = \{x : x \in Z$ ve $x^2 < 6\}$
kümeleri için, s(A x B) kaçtır?

$A=\{-1,0,1\}$
$B=\{-2,-1,0,1,2\}$

$s(A \times B) = s(A).s(B)$
$= 3 . 5$
$= 15$ //

Örnek...6 :

A = {a, b, c} kümesi için A x A kümesinin 5 elemanlı alt küme sayısı kaçtır?

$s(A \times A) = s(A) . s(A) = 3.3$
$s(A \times A) = 9$

5 elemanlı alt küme sayısı $\binom{9}{5}$ olur.

$\binom{9}{5} = \frac{9.8.7.6.\cancel{5.4.3.2.1}}{(9-5)! . \cancel{5!}} = \frac{9.\cancel{8}^{2}.7.6}{\cancel{4}.\cancel{3}.\cancel{2}.1}$
$= 9.2.7 = 9.14$
$= 126$ //

Örnek...7 :

AxB = {(a, 1), (a, 3), (a, 5)}
CxD = {(a, 2), (b, 4), (a, 4), (b, 2)}
olduğuna göre, s(BxC) kaçtır?

$A=\{a\}$ ve $B=\{1,3,5\}$ bulunur.
$C=\{a,b\}$ ve $D=\{2,4\}$ bulunur.

$s(B \times C) = s(B).s(C)$
$= 3 . 2$
$= 6$ //

www.matbaz.com

KARTEZYEN ÇARPIMIN ÖZELİKLERİ

1) $A \times A = A^2$
2) **BİRLEŞME ÖZELİĞİ**
   $A \times B \times C = (A \times B) \times C = A \times (B \times C)$
3) **DEĞİŞME ÖZELİĞİ**
   $A \times B \neq B \times A$ ($A \neq B$ için)
4) **DAĞILMA ÖZELİĞİ**
   $A \times (B \cup C) = (A \times B) \cup (A \times C)$
   $A \times (B \cap C) = (A \times B) \cap (A \times C)$
   $A \times (B - C) = (A \times B) - (A \times C)$

Örnek...8 :

$A \times B = \{(0, a), (0,b), (0,c), (1,a), (1,c), (1,b)\}$ olduğuna göre, $s(A \times A) + s(B \times A)$ kaçtır?

ilk elemanlar A'dan 2.'ler B'den

$A = \{0, 1\}$ ve $B = \{a, b, c\}$

$s(A \times A) + s(B \times A) =$
$s(A).s(A) + s(B).s(A) =$
$2 . 2 + 3 . 2 =$
$4 + 6 =$
10

Örnek...9 :

A = {s, o, y, u, t, b, i, r}
B = {c, e, b, i, r} kümeleri veriliyor.
$s[(A \times C) \cap (B \times C)] = 60$ olduğuna göre, C kümesinin eleman sayısı kaçtır?

$(A \times C) \cap (B \times C) = (A \cap B) \times C$

$s[(A \times C) \cap (B \times C)] = s[(A \cap B) \times C] = 60$

$= s(A \cap B) . s(C) = 60$

$A \cap B = \{b, i, r\}$

$s(A \cap B) = 3$

$= \cancel{3 . s(C) = 60}$

$\frac{60}{3}$

$s(C) = 20$

Örnek...10 :

A ={ 1, 2, 3, 4, 5. 6, 7, 8, 9 } kümesinde tanımlı alt kümelerin biri
K = { (x, y) | x + 2y < 14 } ise s(K×K) kaçtır?

Burada A kümesinde tanımlı demek K kümesi (x,y)'lerden oluştuğundan $A \times A = A^2$'de tanımlı olmasını kastediyor.

K kümesini bulalım.

$x + 2y < 14$

$x = 1$ ise $y = \{1,2,3,4,5,6\} \Rightarrow (1,1), (1,2), \ldots (1,6) \rightarrow$ 6 tane
$x = 2$ ise $y = \{1,2,3,4,5\} \Rightarrow (2,1), (2,2), \ldots (2,5) \rightarrow$ 5 tane
$x = 3$ ise $y = \{1,2,3,4,5\} \Rightarrow (3,1), (3,2) \ldots (3,5) \rightarrow$ 5 tane
$x = 4$ ise $y = \{1,2,3,4\} \Rightarrow (4,1), (4,2) \ldots (4,4) \rightarrow$ 4 tane
$x = 5$ ise $y = \{1,2,3,4\} \Rightarrow (5,1), (5,2) \ldots, (5,4) \rightarrow$ 4 tane
$x = 6$ ise $y = \{1,2,3\} \Rightarrow (6,1), (6,2), (6,3) \rightarrow$ 3 tane
$x = 7$ ise $y = \{1,2,3\} \rightarrow (7,1), (7,2), (7,3) \rightarrow$ 3 tane
$x = 8$ ise $y = \{1,2\} \Rightarrow (8,1), (8,2) \rightarrow$ 2 tane
$x = 9$ ise $y = \{1,2\} \Rightarrow (9,1), (9,2) \rightarrow$ +2 tane
34 tane

$s(K) = 34$

$s(K \times K) = s(K) . s(K)$
$= 34 . 34$
$= 34^2$

KARTEZYEN ÇARPIMIN GRAFİĞİ

A ve B boştan farklı herhangi iki küme olsun. Koordinat düzleminde, yatay eksen üzerine A kümesinin elemanları, düşey eksen üzerine ise B kümesinin elemanları işaretlenmek suretiyle oluşturulan sıralı ikililerin kümesi **A x B çarpımının** grafiğini oluşturur.

Örnek...11 :

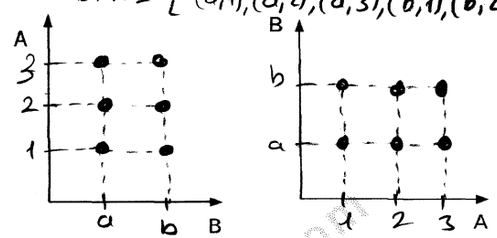

A = {1, 2, 3} ve B = {a, b} kümeleri için,
A x B ve B x A kümelerinin grafiklerini çiziniz.

$A \times B = \{(1,a), (1,b), (2,a), (2,b), (3,a), (3,b)\}$
$B \times A = \{(a,1), (a,2), (a,3), (b,1), (b,2), (b,3)\}$

NOT iki kümede noktalardan oluşuyorsa kartezyen grafiği yukarıdaki gibi kafes şeklinde noktalardan oluşur.

Örnek...12 :

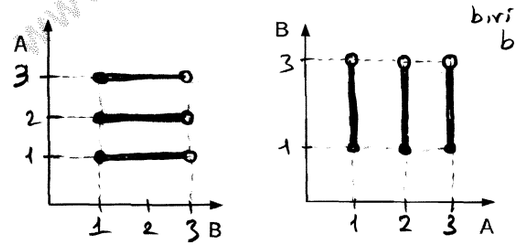

A = {1, 3, 4} kümesi ile B = [1, 3) yarı açık aralığı için,
AxB ve B x A nın grafiğini çiziniz.

NOT Kümenin biri noktalardan birisi de aralıktan oluşuyorsa grafik çizgi şeklindedir. [1,3)'de 3'dahil değil. O yüzden 3 açık bırakıldı.

Örnek...13 :

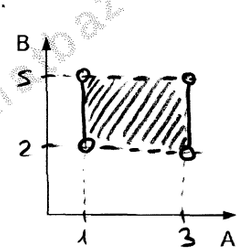

A ve B reel sayı aralıkları olmak üzere,
A = [1, 3] ve B = (2, 5) için, AxB nin grafiğini çiziniz.

NOT iki kümede aralık ise kartezyen grafiği bölge şeklinde olur. (2,5)'de 2 ve 5 açık olduğundan onların olduğu çizgi dahil edilmez.

www.matbaz.com

$A \times B = \{(-1,2),(-1,3),(-1,4),(0,2),(0,3),(0,4),(1,2),(1,3),(1,4),(2,2),(2,3),(2,4),(3,2),(3,3),(3,4)\}$

Örnek...14 :

A = { –1, 0, 1, 2, 3 }
B = { 2, 3, 4 }
kümeleri için, AxB kartezyen çarpım kümesinin grafiğindeki noktaları dışarıda bırakmayan en küçük dikdörtgenin alanı kaç br² dir?

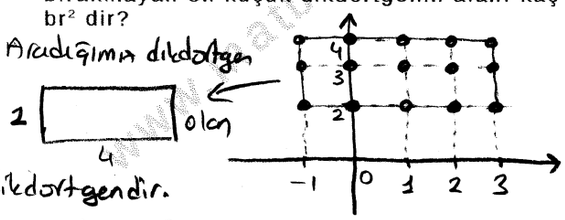

Aradığımız dikdörtgen

Alanı = 2.4 = 8//

Örnek...15 :

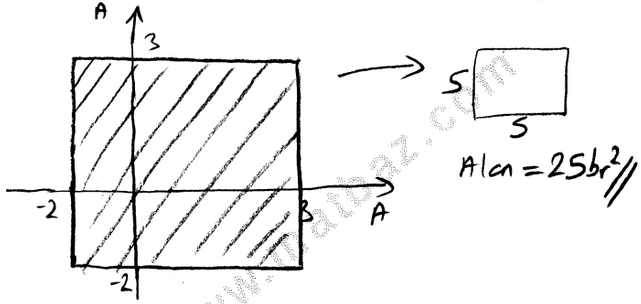

A = [–2, 3] olmak üzere, A² 'nin grafiğinin taradığı bölgenin alanı kaç br² dir?

Alan = 25br²//

A×A

Örnek...16 :

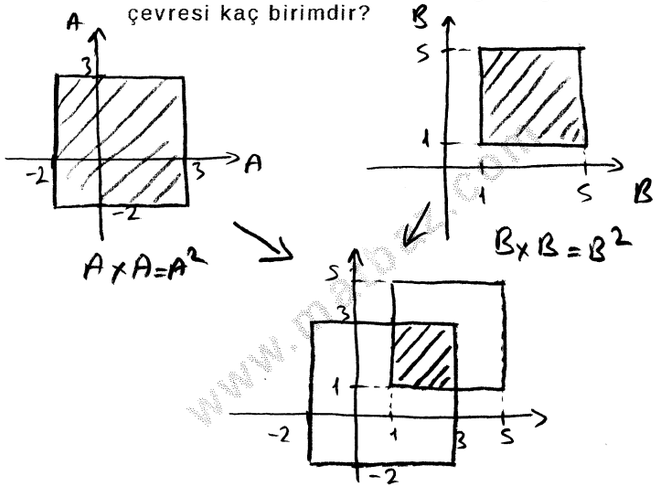

A = [–2, 3] ve B = [1, 5] olmak üzere, $A^2 \cap B^2$ 'nin düzlemde sınırladığı bölgenin çevresi kaç birimdir?

$A \times A = A^2$

$B \times B = B^2$

$A^2 \cap B^2$ şekildeki taralı bölgedir.

$A \times B = \{(-1,1),(-1,2),(-1,3),(-1,4),(-1,7),(0,1),(0,2),(0,3),(0,4),(0,7),(1,1),(1,2),(1,3),(1,4),(1,7)\}$

Örnek...17 :

A = {–1, 0, 1} ve B = {1, 2, 3, 4, 7} kümeleri için, A x B nin elemanlarını dışarıda bırakmayacak şekilde çizilen en küçük dairenin alanı kaç birim karedir?

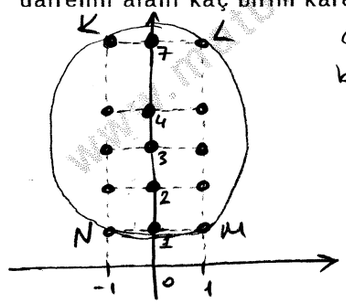

Çapı |KM| = |LN| olan bir çember oluşur.

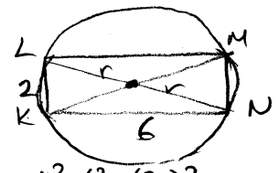

$2^2 + 6^2 = (2r)^2$
$40 = 4r^2$
$r^2 = 10$
$r = \sqrt{10}$
Alanı $= \pi r^2$
$= \pi(\sqrt{10})^2$
$= 10\pi$

Örnek...18 :

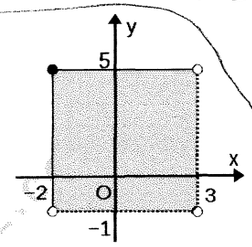

Yandaki grafik AxB kartezyen çarpımının grafiğidir.

Buna göre A∩B kümesinin eşiti nedir?

A) [–2, 3) B) (–1, 5] C) [–2, 5]

D) (–1, 3) E) [–2, –1)

A×B'nın grafiği ise x eksenindeki aralık A kümesidir. A = [–2, 3) → 2 çizgili olduğundan dahil, 3 noktalı olduğundan dahil değil

y'eksenindeki aralıkda B kümesidir.

B = (–1, 5]

$A \cap B = (-1, 3)$

Örnek...19 :

5 elemanlı bir kümenin kendisiyle kartezyen çarpımı ile elde edilen kümenin alt kümelerinin kaçında bileşenleri eşit olan ikililer yoktur?

Kümemiz A = {1,2,3,4,5} olsun.

$A \times A = \{(1,1),(1,2),(1,3),(1,4),(1,5),(2,1),(2,2),\ldots(5,4),(5,5)\}$

$s(A \times A) = 25$

Bileşenleri eşit olanlar (1,1),(2,2),(3,3),(4,4),(5,5)

Bunları çıkarıp geriye kalan 20 elemanın tüm altkümelerini hesaplarsak 2^{20} tanesinde bileşenleri aynı olanlar bulunmaz,

www.matbaz.com

DEĞERLENDİRME – 1

1) (3a–7, 9) = (8, 2b – 3)
sıralı ikilileri eşit olduğuna göre, a·b çarpımı kaçtır?

$3a-7=8$ $\quad$ $9=2b-3$

$3a=8+7$ $\quad$ $9+3=2b$

$\frac{3a}{3}=\frac{15}{3}$ $\quad$ $\frac{12}{2}=\frac{2b}{2}$

$a=5$ $\quad$ $b=6$

$a.b=5.6=30$ //

2) (2x–3y, 7) = (51, 2x + y)
sıralı ikilileri eşit olduğuna göre, x·y çarpımı kaçtır?

$2x-3y=51$ $\longrightarrow$ $2.9-3y=51$

$3/\ 2x+y=7$ $\quad$ $18-51=3y$

$2x-3y=51$ $\quad$ $\frac{-33}{3}=\frac{3y}{3}$

$+\ 6x+3y=21$

$8x=72 \Rightarrow x=9$ $\quad$ $x.y=-99$ // $\quad$ $y=-11$

3) A x B = {(a,3), (a,5), (a,7), (b,3), (b,5), (b,7)}
C x D = {(x,2), (x,4), (y,2), (y,4), (z,2), (z,4)}
olduğuna göre, B x D kümesini liste yöntemiyle yazınız.

1. elemanlar A'dan 2.'ler B'den alınmış.

$A=\{a,b\}$ $\quad$ $B=\{3,5,7\}$

$C=\{x,y,z\}$ $\quad$ $D=\{2,4\}$

$B\times D=\{(3,2),(3,4),(5,2),(5,4),(7,2),(7,4)\}$

4)

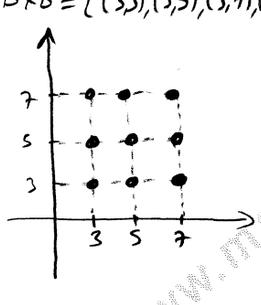

A x B = {(a,3), (a,5), (a,7), (b,3), (b,5), (b,7)}
olduğuna göre, B x B = B^2 kümesinin grafiğini çiziniz.

B, 2. bileşenlerden oluşuyor.

$B=\{3,5,7\}$

$B\times B=\{(3,3),(3,5),(3,7),(5,3),(5,5),(5,7),(7,3),(7,5),(7,7)\}$

5) A = {a, b, c} ve B = {2, 3} olduğuna göre,
s(A x B x A) değeri kaçtır?

$s(A\times B\times A)=s(A).s(B).s(A)$

$=3.2.3$

$=18$ //

6) A = {1, 2, 3, 4} ve B = {5, 7} olduğuna göre, A x B
kümesinin 3 elemanlı alt küme sayısı kaçtır?

$s(A\times B)=s(A).s(B)=4.2=8$

A x B'nin 3 elemanlı altkume sayısı

$\binom{8}{3}$ olur.

$\binom{8}{3}=\frac{8!}{(8-3)!.3!}=\frac{1.2.3.4.5.6.7.8}{5.4.3.2.1.3.2.1}=56$ //

7)

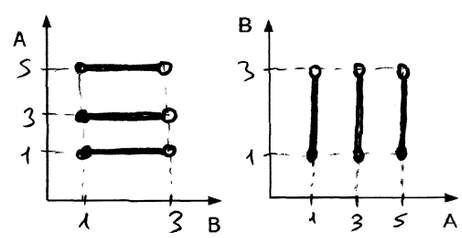

A = {1, 3, 5} kümesi ve B = [1, 3) yarı açık aralığı
için, AxB ve BxA kümesinin grafiğini çiziniz.

Kümelerin biri noktalardan {1,3,5} biri aralıktan [1,3) oluştuğundan grafikleri noktaların hizasında çizilen 1 ucu kapalı, 3 ucu açık olan doğrulardır.

www.matbaz.com

8)

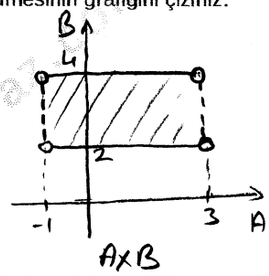

A = { x | –1 < x < 3, x ∈ R} ve
B = { x | 2 ≤ x ≤ 4, x ∈ R}
olduğuna göre, A x B kümesinin grafiğini çiziniz.

A = (–1,3)
B = [2,4]

AxB

9) K = [1,4) ve M = [3,5] reel sayı aralıkları olduğuna göre, (K x M) ∩ (M x K) kümesinin belirttiği bölgeyi koordinat düzleminde tarayarak gösteriniz.

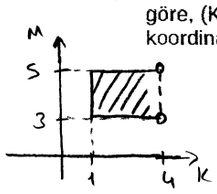

KxM

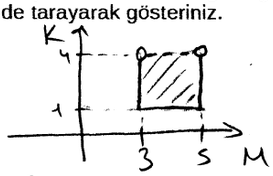

MxK

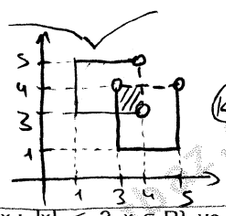

(KxM) ∩ (MxK) şekildeki taralı bölgedir.

10)

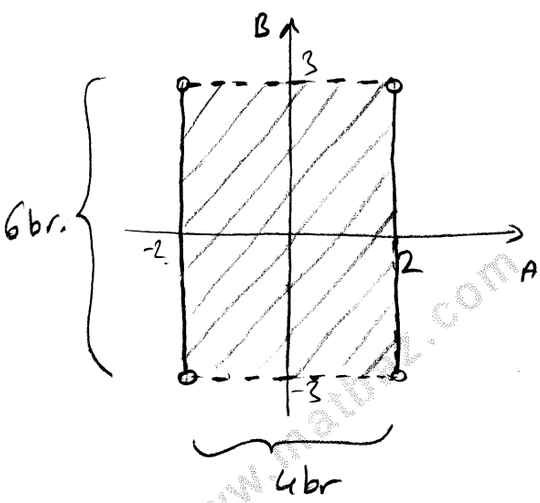

A = { x : |x| ≤ 2, x ∈ R} ve
B = { y : |y| <3, y ∈ R}
olduğuna göre, A x B kümesinin oluşturduğu bölgenin alanı kaç birim karedir?

A = [–2, 2] B = (–3,3)

Alan = 6.4 = 24//

11) A ve B boştan farklı iki küme olmak üzere,
s(BUC) = 8
s(AxB) = 35
s[(AxB)U(AxC)] = 56
olduğuna göre, B kümesinin alt küme sayısı kaçtır?

s[(AxB) U (AxC)] = 56
s[A x (BUC)] = 56
s(A). s(BUC) = 56
s(A). 8 = 56
s(A) = 7

s(AxB) = 35
s(A).s(B) = 35
7. s(B) = 35
s(B) = 5
B'nin altküme sayısı
$= 2^n = 2^5 = 32$//

12)

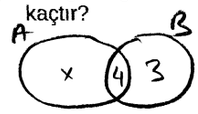

A ve B gibi iki kümenin arakesitlerinin alt küme sayısı 16' dır. s(B) = 7 ve s[A x (A U B)] = 108 olduğuna göre, A \ B kümesinin eleman sayısı kaçtır?

$2^4 = 16$ olduğundan
s(A∩B) = 4
s(B) = 7 ise
s(B–A) = 3 olur.
s(A–B) = x diyelim.

s[Ax (AUB)] = 108
s(A). s(AUB) = 108
(x+4).(x+4+3) = 108
(x+4)(x+7) = 108
(x+4) ve (x+7) aralarında 3 fark vardır ve çarpımları 108'dir.
Bu sayılar 9.12 = 108 olur.
x+4 = 9
x = 5

s(A–B) = x = 5//

13)

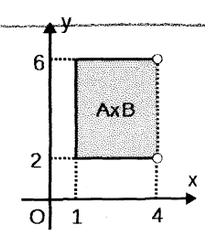

Yandaki grafik AxB kartezyen çarpımının grafiğidir.

Buna göre A∩B ve B\A kümesinin eşiti nedir?

x eksenindeki küme (aksi belirtilmedikçe) 1.küme dir.

A = [1,4) B = [2,6]

A∩B = [2,4)//
B\A = [4,6)//

www.matbaz.com